Más

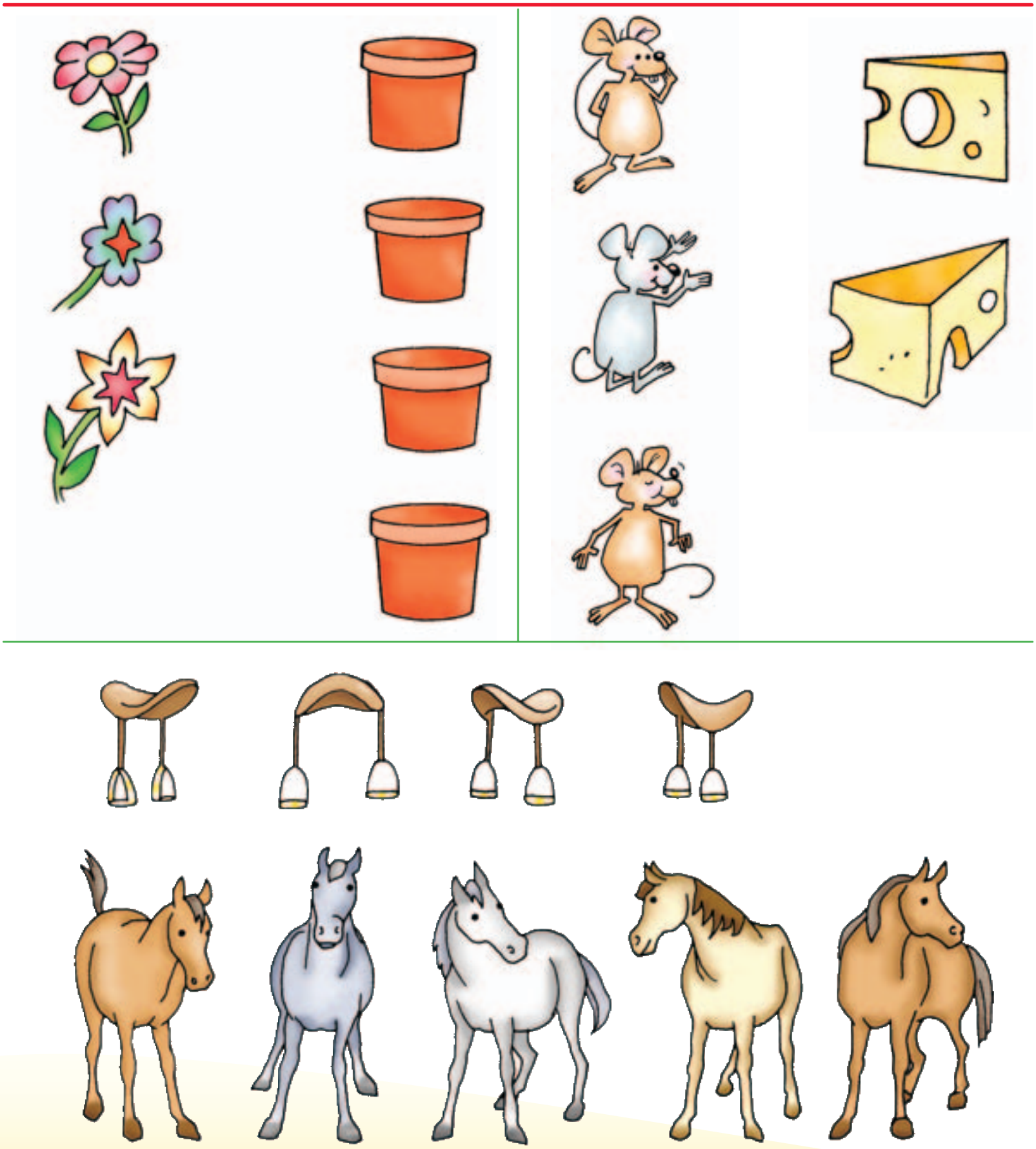

En cada ejercicio encierra el conjunto que tiene más elementos.